İNTERAKTİF EĞİTİM

Geometrik Cisimler

1 - Modelleri yüzeylerine göre işaretleyiniz.

Model	Küre	Prizma
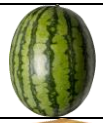		
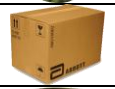		
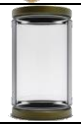		
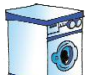		
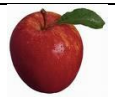		
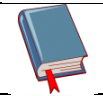		
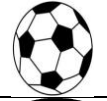		
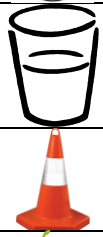		
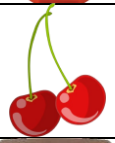		
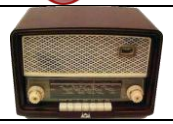		

2- Tabloyu geometrik cisimlerin açınımlarına göre işaretleyiniz.

Açınımlar	Küp	Kare Prizma	Dikdörtgenler Prizması	Üçgen Prizma	Silindir	Koni
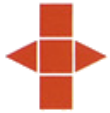						
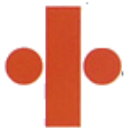						
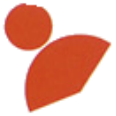						
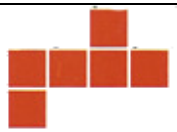						
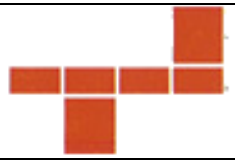						
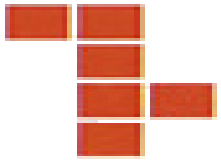						

3- Aşağıdaki geometrik cisimlere ait bilgileri tamamlayınız.

CİSİM	Adı	Köşe sayısı	Ayrıt sayısı	Yüzey sayısı
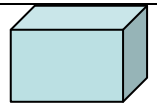	.....	.....	.....	.....
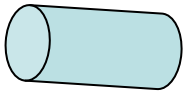	.....	.....	.....	.....
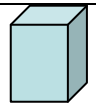	.....	.....	.....	.....
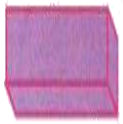	.....	.....	.....	.....
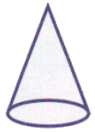	.....	.....	.....	.....
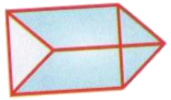	.....	.....	.....	.....
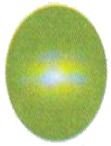	.....	.....	.....	.....

4-

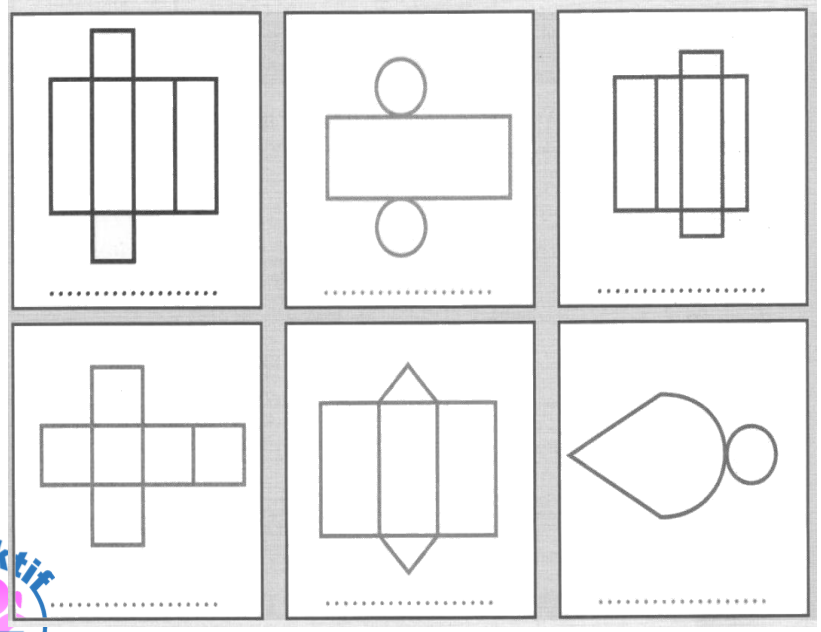

Aşağıda açınımları verilen geometrik cisimlerin adlarını yazınız.

5- Aşağıdaki tümcelerde boş bırakılan yerleri tamamlayınız.

a. Tamamı karesel bölgelerden oluşan cisimlere ..... diyoruz.

b. Tamamı dikdörtgensel bölgelerden oluşan cisimlere ..... diyoruz.

c. İki tane üçgensel ve üç tane dikdörtgensel bölgeden oluşan cisimlere ..... diyoruz.

d. İki tane karesel ve dört tane dikdörtgensel bölgeden oluşan cisimlere ..... diyoruz.

e. Bir daire ve bir tane dairesel bölge parçasından oluşan cisimlere ..... diyoruz.